Wendekarten

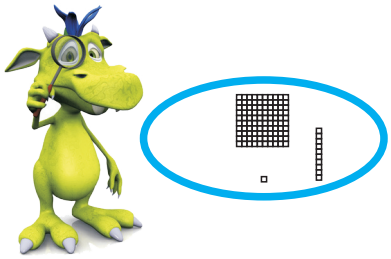

Wie heißt die Zahl ?

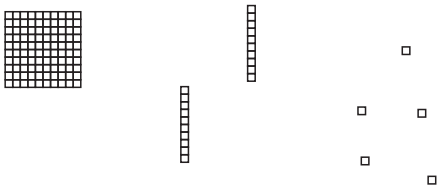

Wie heißt die Zahl ?

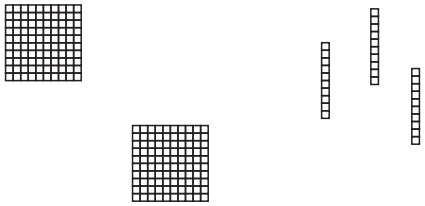

Wie heißt die Zahl ?

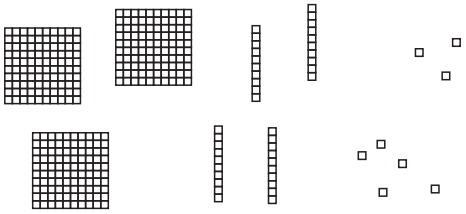

Wie heißt die Zahl ?

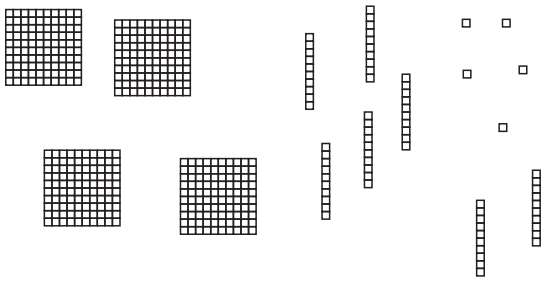

Wie heißt die Zahl ?

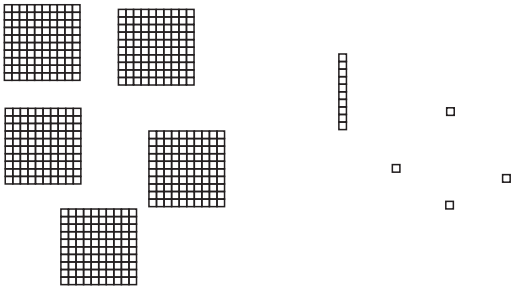

Wie heißt die Zahl ?

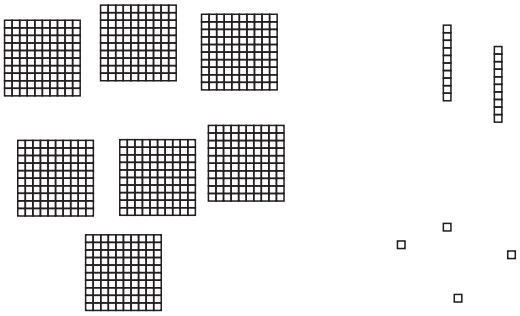

Wie heißt die Zahl ?

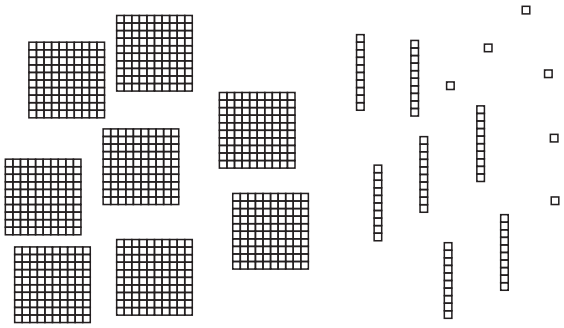

Wie heißt die Zahl ?

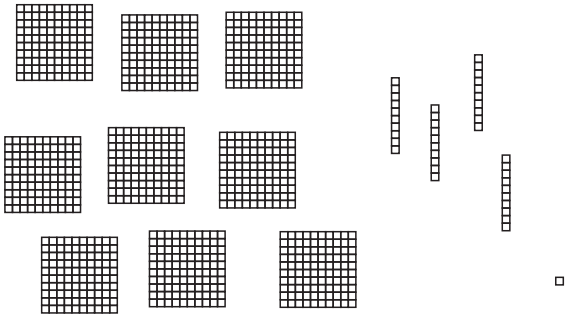

Wie heißt die Zahl ?

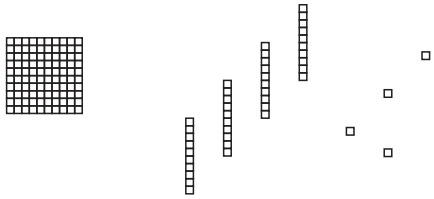

Wie heißt die Zahl ?

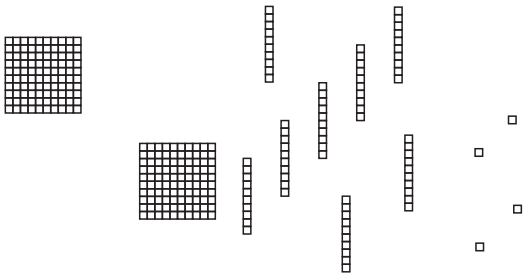

Wie heißt die Zahl ?

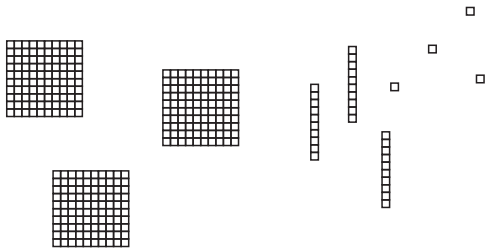

Wie heißt die Zahl ?

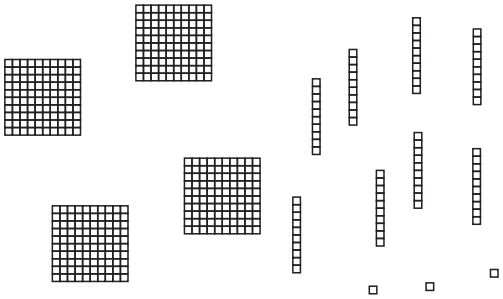

Wie heißt die Zahl ?

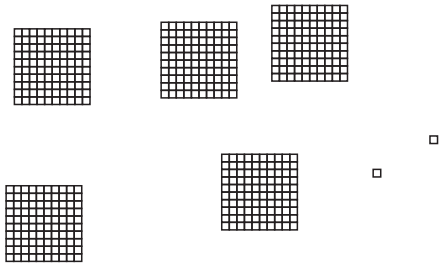

Wie heißt die Zahl ?

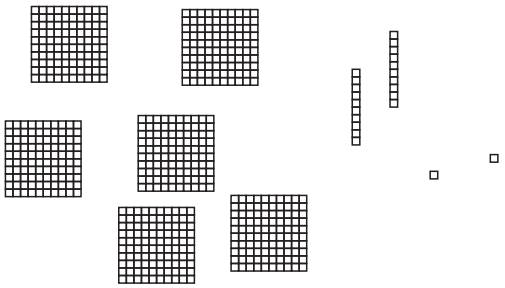

Wie heißt die Zahl ?

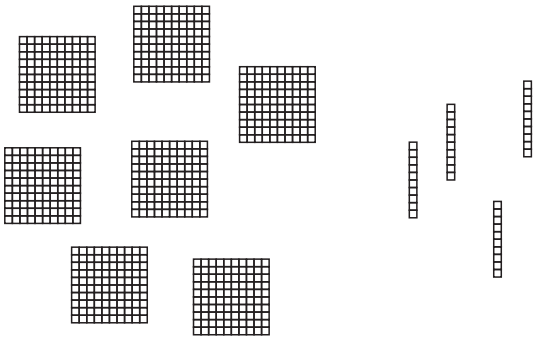

Wie heißt die Zahl ?

www.mathemonsterchen.de

Wie heißt die Zahl ?

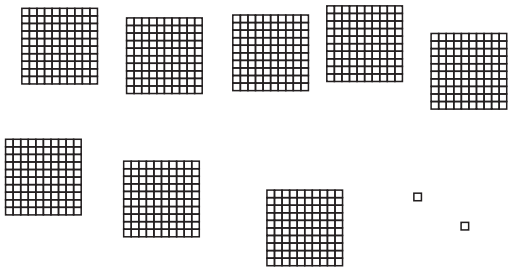

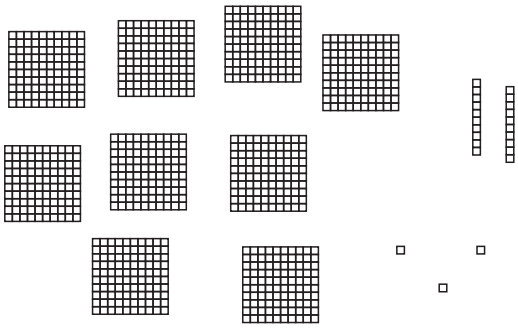

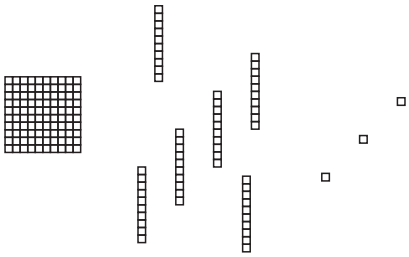

Wie heißt die Zahl ?

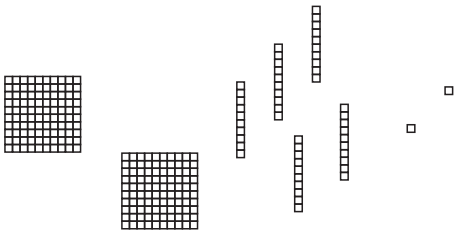

Wie heißt die Zahl ?

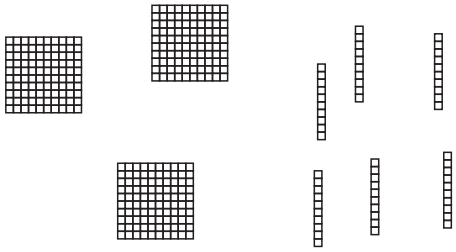

Wie heißt die Zahl ?

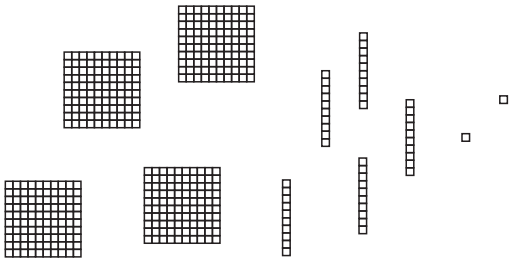

Wie heißt die Zahl ?

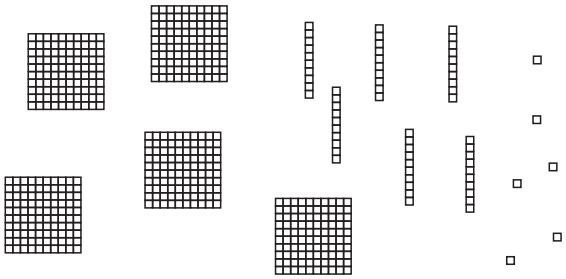

Wie heißt die Zahl ?

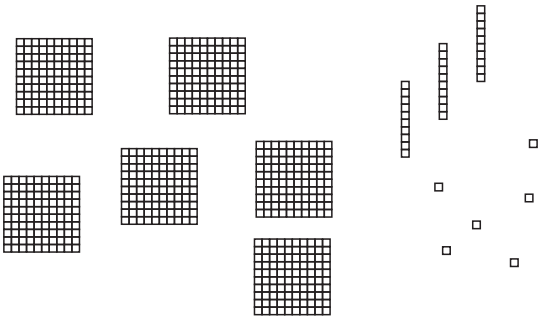

Wie heißt die Zahl ?

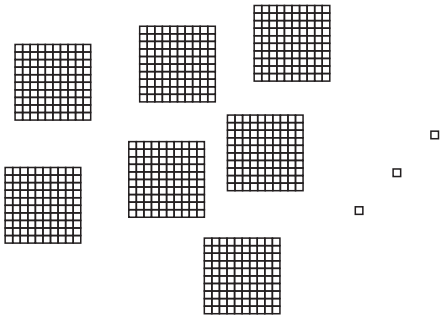

Wie heißt die Zahl ?

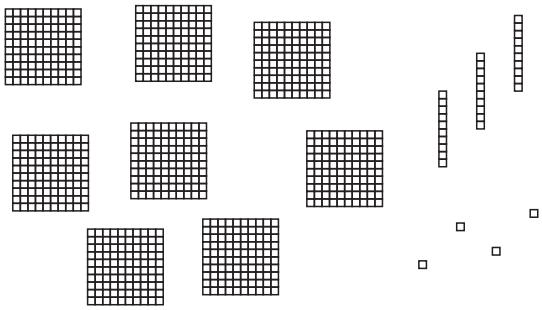

Wie heißt die Zahl ?

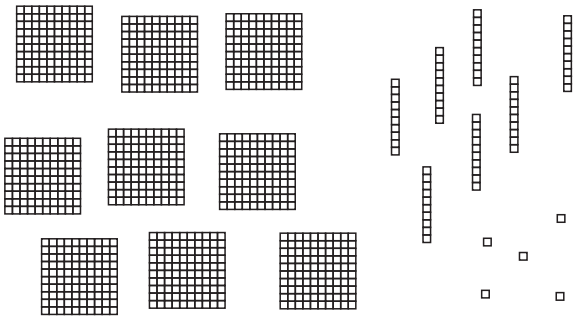

Wie heißt die Zahl ?

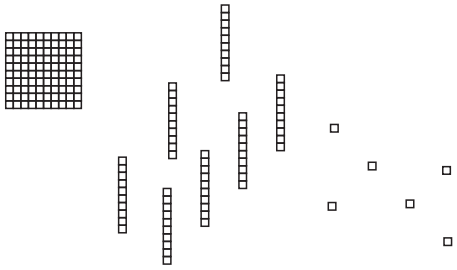

Wie heißt die Zahl ?

Wie heißt die Zahl ?

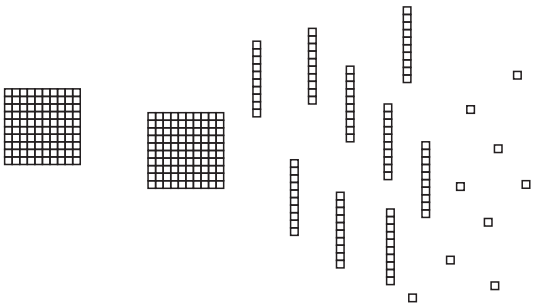

Wie heißt die Zahl ?

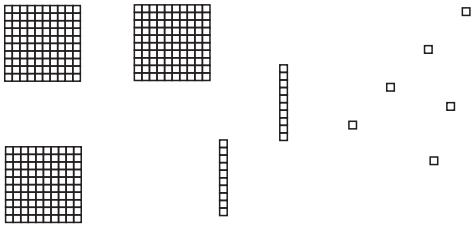

Wie heißt die Zahl ?

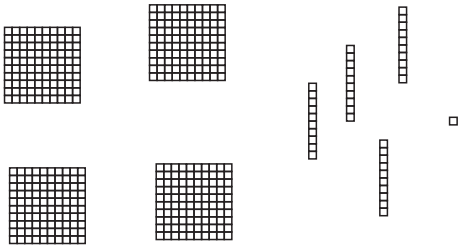

Wie heißt die Zahl ?

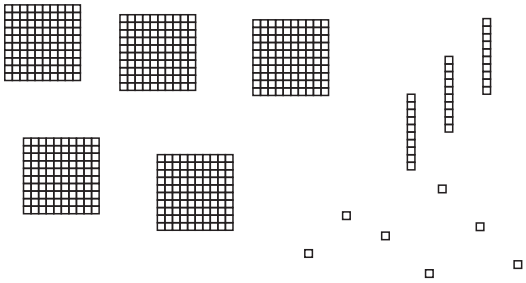

Wie heißt die Zahl ?

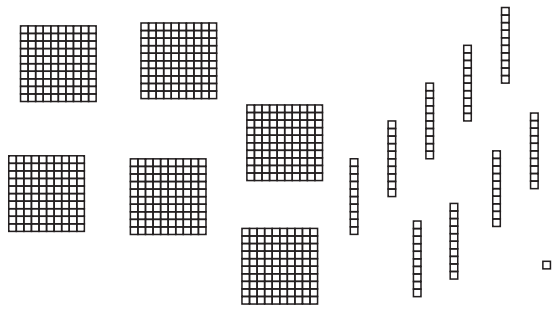

Wie heißt die Zahl ?

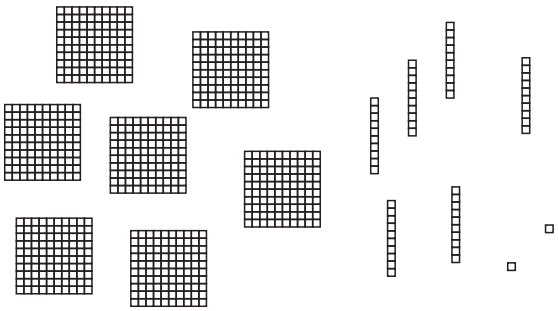

Wie heißt die Zahl ?

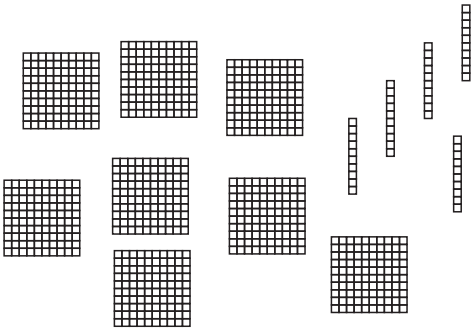

Wie heißt die Zahl ?

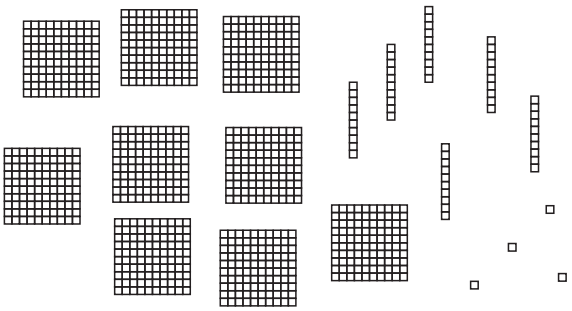

Wie heißt die Zahl ?

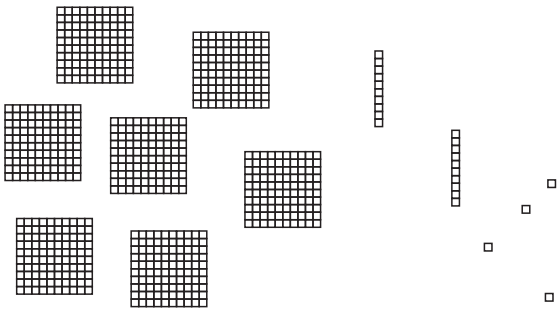

Wie heißt die Zahl ?

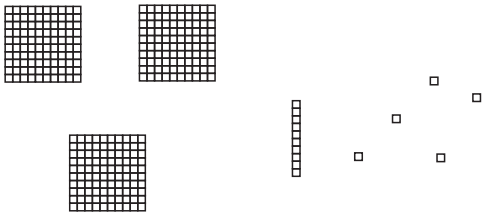

Wie heißt die Zahl ?

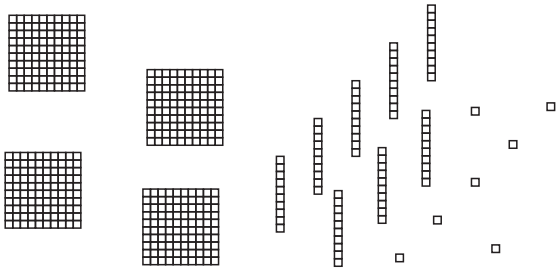

Wie heißt die Zahl ?

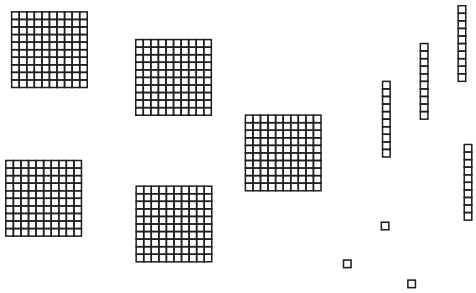

Wie heißt die Zahl ?

125

Lösungen

348

230

514

475

876

653

www.mathemonsterchen.de

144

941

334

284

502

483

740

622

www.mathemonsterchen.de

923

802

252

163

452

360

636

566

www.mathemonsterchen.de

834

703

176

975

326

297

537

441

762

691

964

850

315

724

543

487